# MENSCHENAFFEN UNTERSCHEIDEN SICH

## AUFGABE 1

Fasse besondere Merkmale der Menschenaffen in der Tabelle zusammen. Recherchiere im Internet.

| | AUSSEHEN (BILD) | LEBENSRAUM | NAHRUNG | SONSTIGES |
|---|---|---|---|---|
| GIBBONS | | | | |
| ORANG-UTANS | | | | |
| GORILLAS | | | | |
| SCHIMPANSEN | | | | |
| MENSCHEN | | | | |

AUFGABE 2

Zeichne einen Stammbaum, der zeigt, wie die Menschenaffen miteinander verwandt sind.

AUFGABE 3

Welches Merkmal gehört zum Menschen, welches gehört zum Schimpansen? Male das menschliche Merkmal aus.

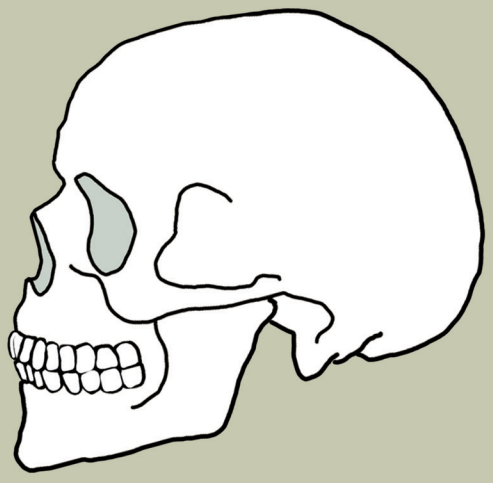

Schädelvergleich

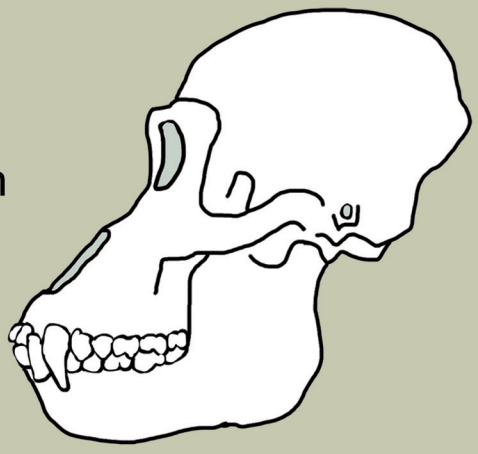

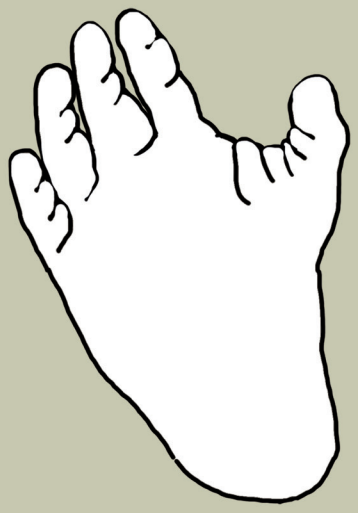

Fußvergleich

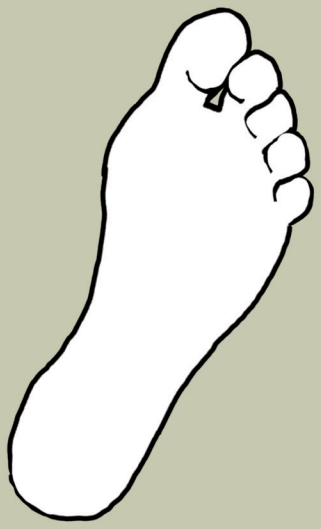

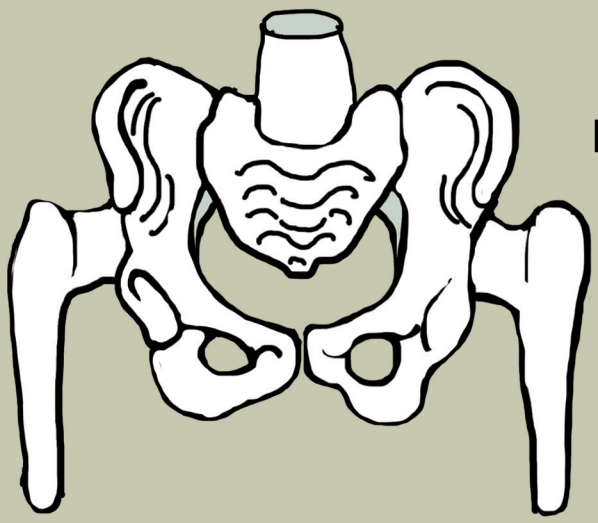

Beckenvergleich

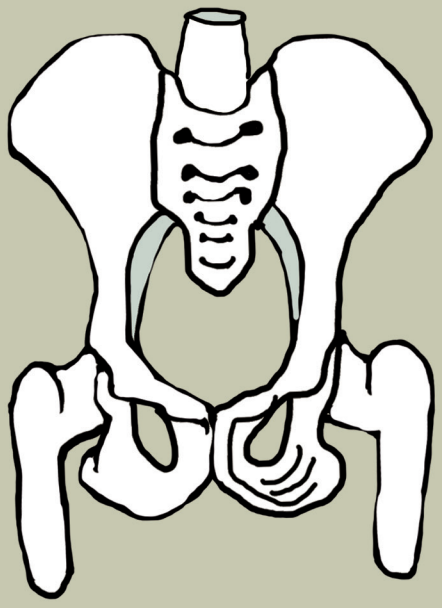

## AUFGABE 4

Wie erklärst du die Gemeinsamkeiten und Unterschiede zwischen Menschen und Schimpansen?

## AUFGABE 5

Wie stellst du dir den gemeinsamen Vorfahren von Mensch und Schimpanse vor?
Zeichne ein Bild.

# FORTBEWGUNGSWEISEN BEI MENSCHENAFFEN

Aufgabe 1

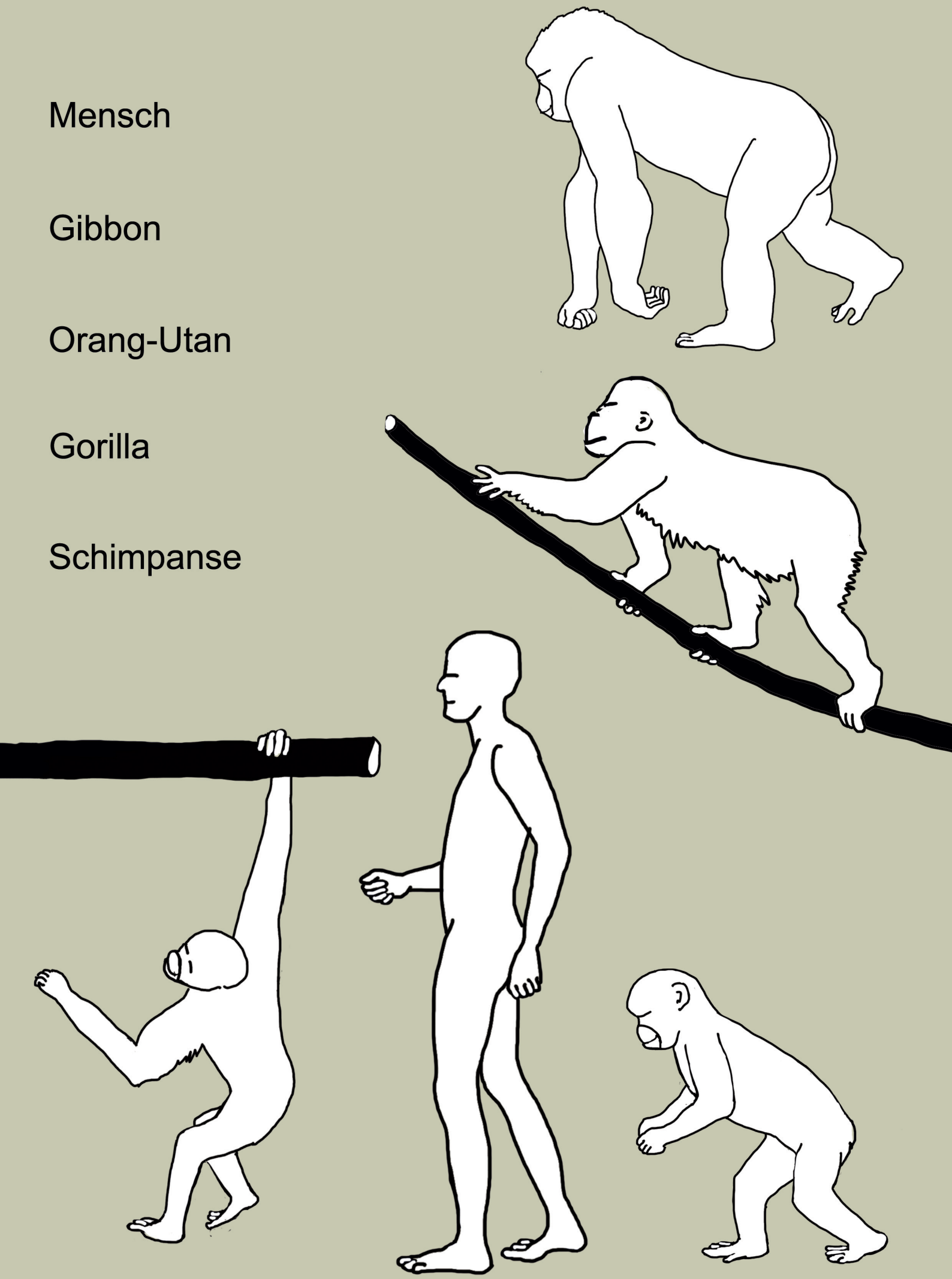

Welche Fortbewegungsarten passen zu welchen Menschenaffen?
Ziehe Verbindungslinien.

Mensch

Gibbon

Orang-Utan

Gorilla

Schimpanse

## Aufgabe 2

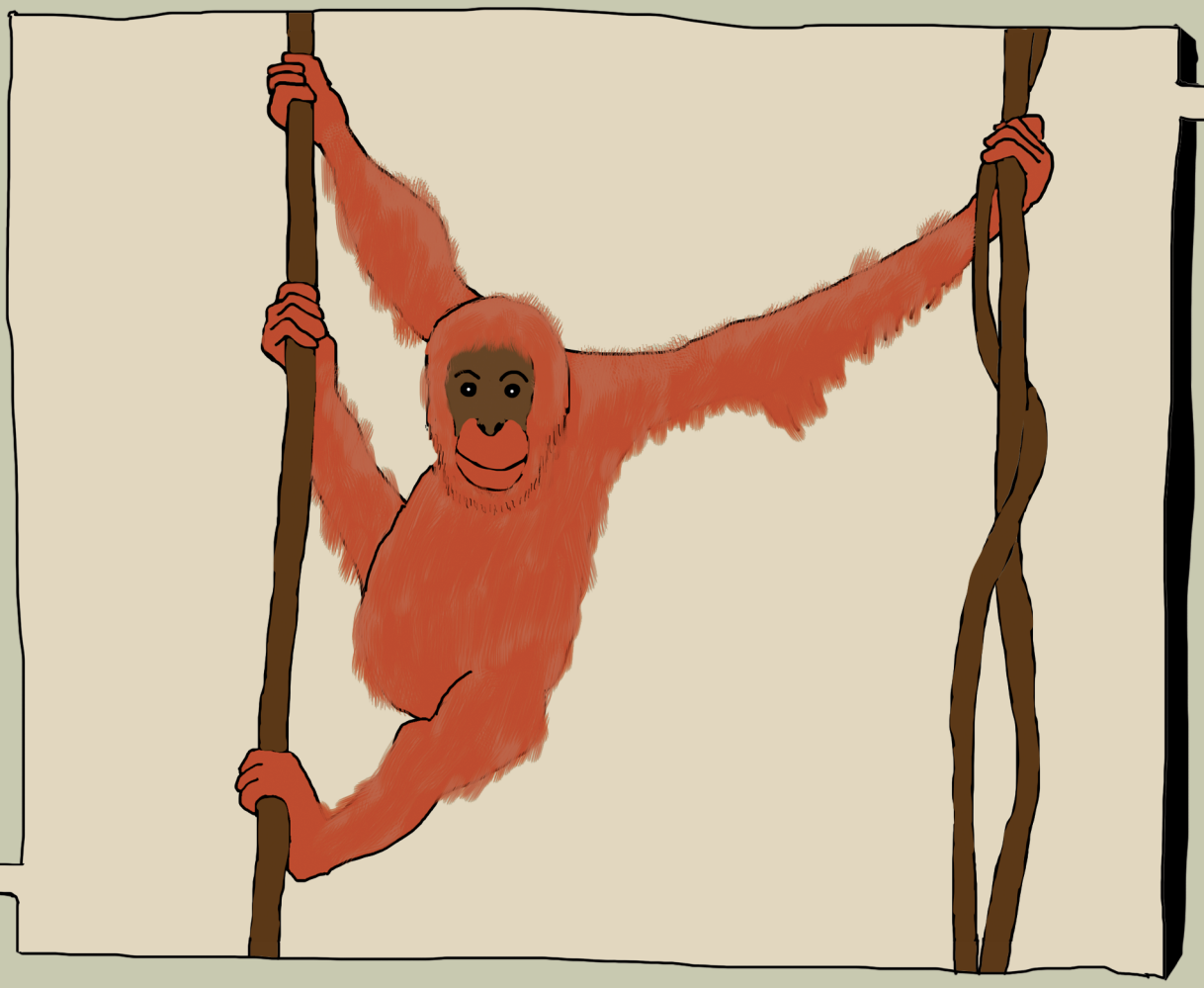

Orang-Utans sind an ein Leben auf den Bäumen angepasst. Betrachte das Bild und markiere die Körpermerkmale, die das Baumleben ermöglichen.

## Aufgabe 3

Menschen sind gut an das Leben auf dem Boden angepasst.

Erläutere dies am Beispiel ihres Körperbaus.

_____

_____

_____

_____

_____

Für Besserwisser

Zusatzaufgabe. Der aufrechte Gang war ein entscheidender Schritt in der Evolution der Menschen.

a) Erläutere, worin du den Vorteil des aufrechten Gangs siehst:

b) Nenne Nachteile, die mit dem aufrechten Gang verbunden sind: